sinterklaas werkboek

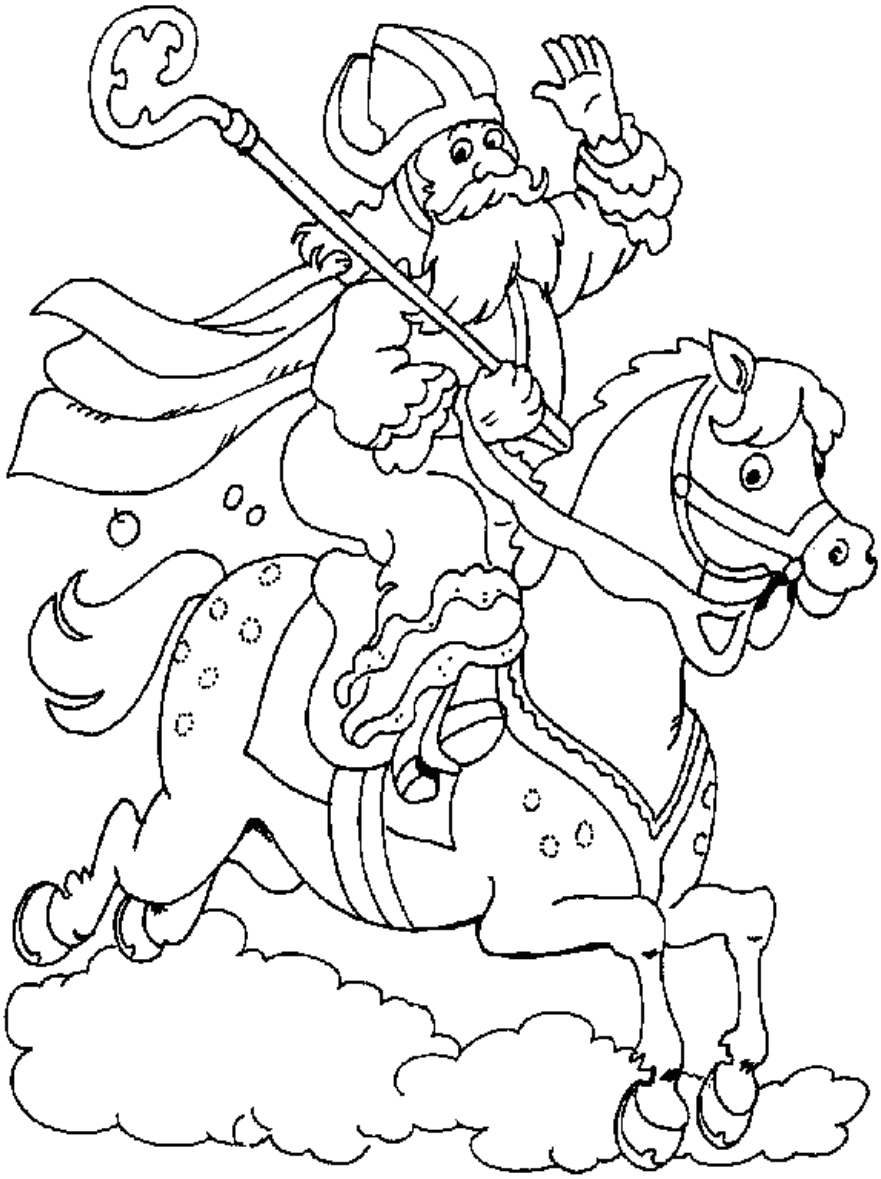

naam:

Welk woord begint met de ....

m	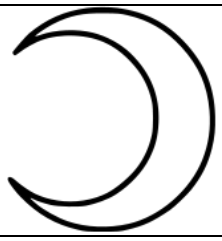	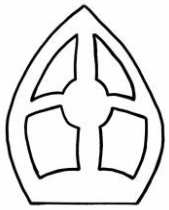	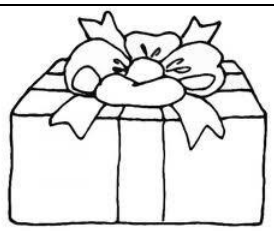

b	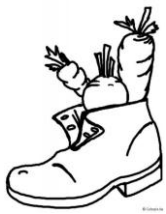	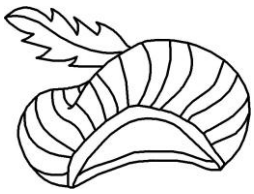	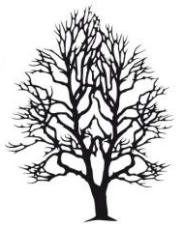

v	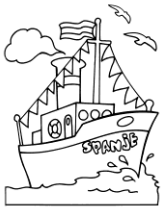	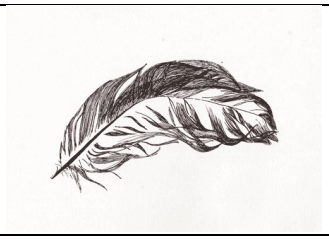	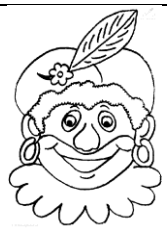

d	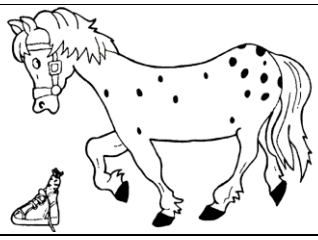	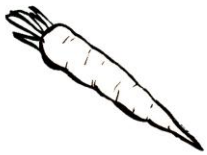	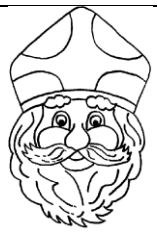

s	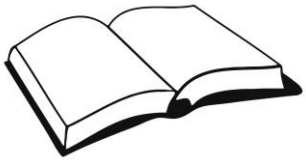	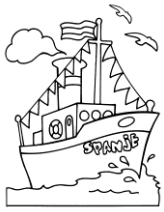	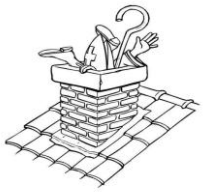

Welke woord zeg ik al eerste of als laatste?

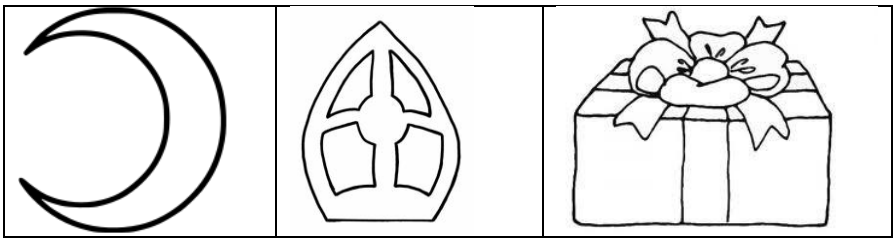

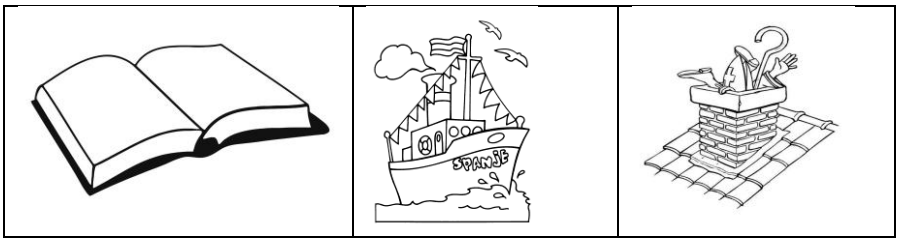

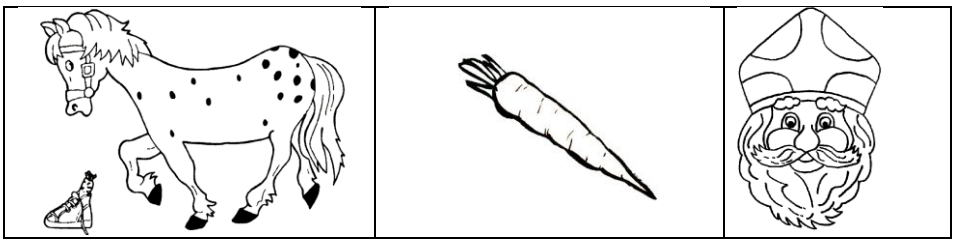

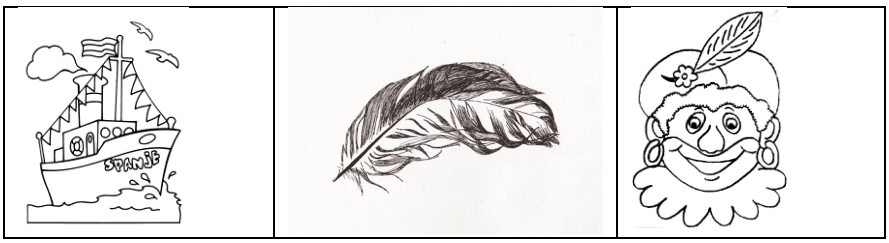

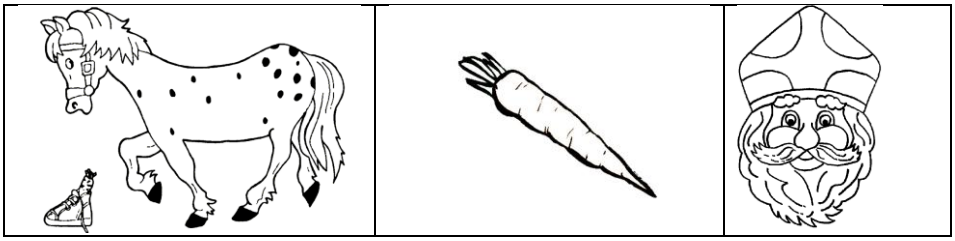

Welke woorden rijmen? Kijk naar het plaatjes met een streep eronder.

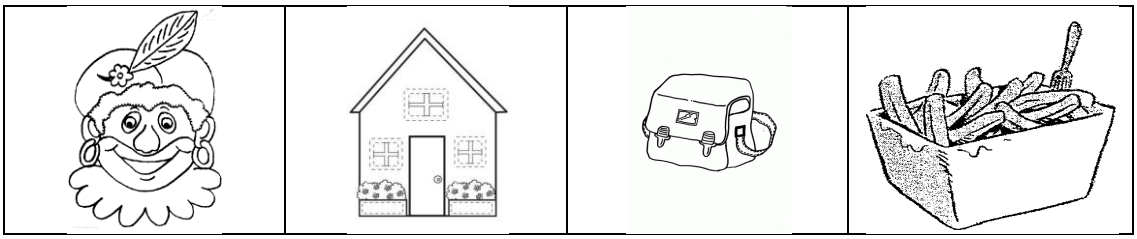

_____

_____

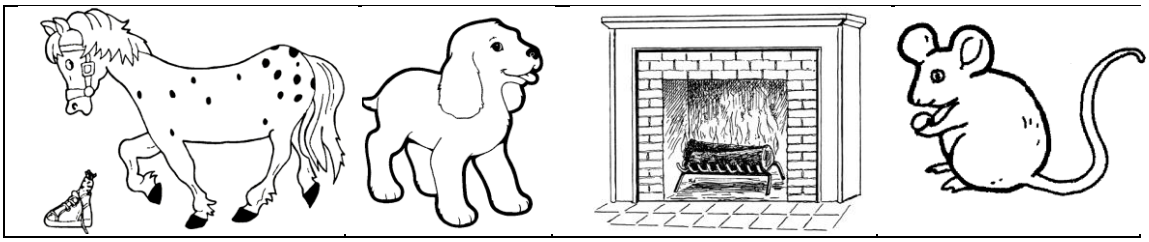

_____

_____

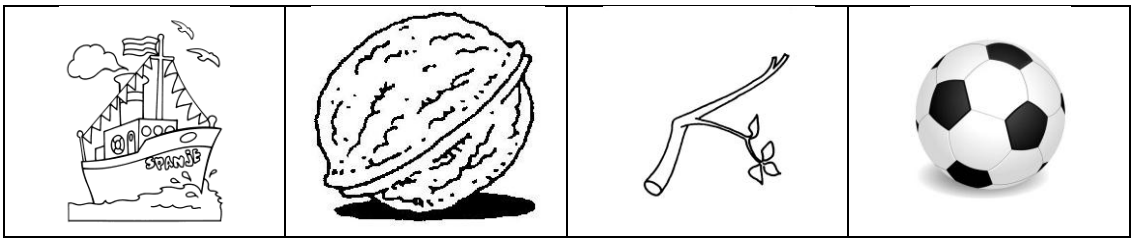

_____

_____

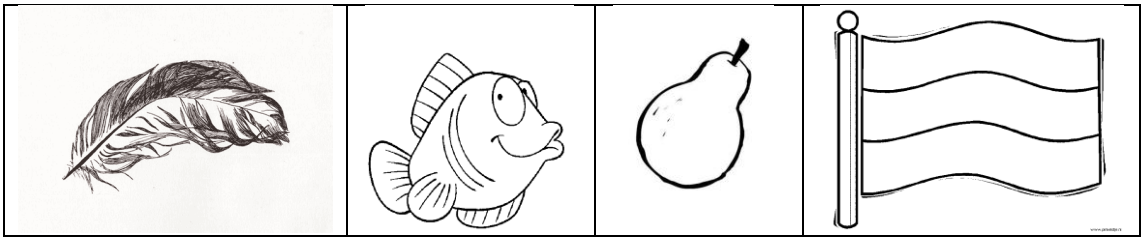

_____

_____

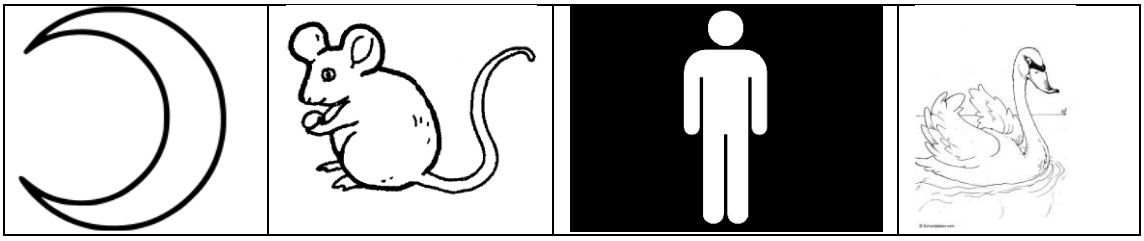

Welke woorden beginnen met dezelfde letter?

Zet een streep onder het eerste woord ?

Sinterklaas zit op zijn paard.

Zet een streep onder het laatste woord

Zwarte piet loopt over het dak.

Waar is het begin van de zin?

Sofie schrijft een brief.

Waar is het eind van de zin?

Tom zingt een lied.

Wat is een letter?

6	m	piet

Wat is een cijfer?

sint	e	3

Waar wordt een boek gelezen over paarden verzorgen?

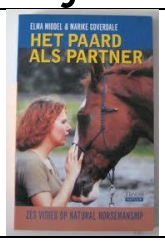	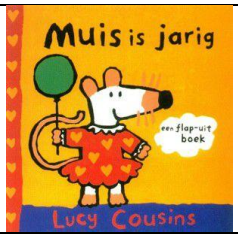	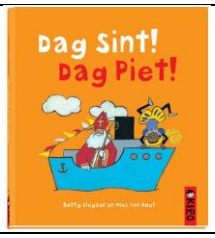

Welk woord zeg ik?

m–aa–n

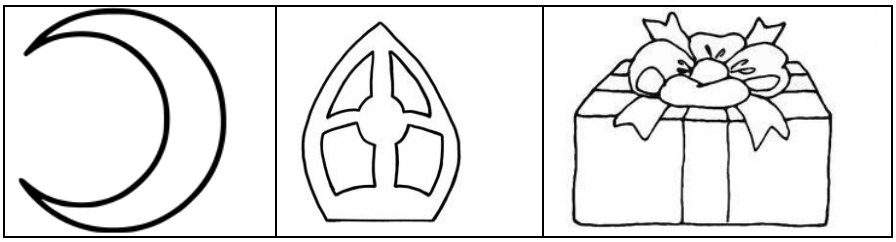

b–oo–t

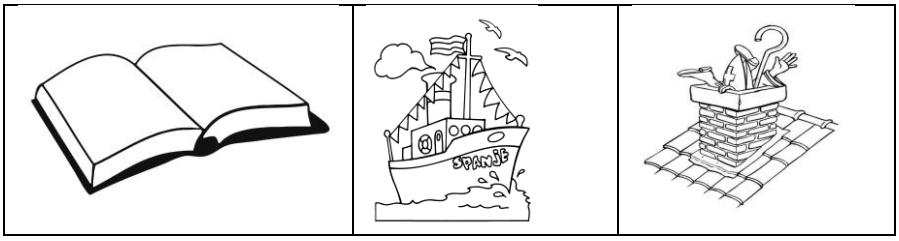

s–i–n–t

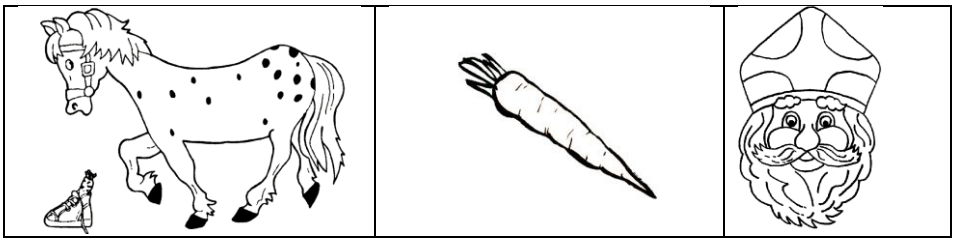

p–ie–t

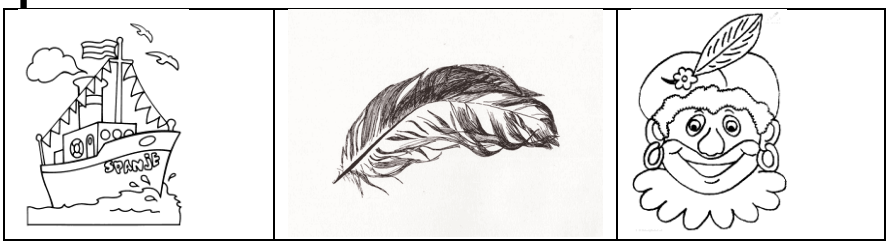

p–aa–r–d

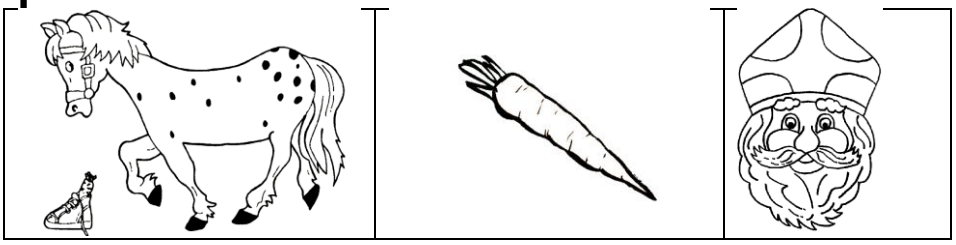

Luister goed, bij welk plaatje hoort dit verhaal? Zet er een streep onder.

De eerste kinderen hebben hun schoen gezet. Sinterklaas gaat vanavond het dak op. Hij moet flink oppassen, want het is glad op het dak.

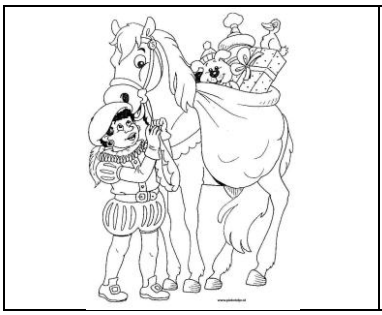
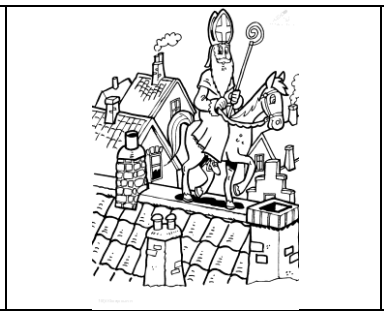
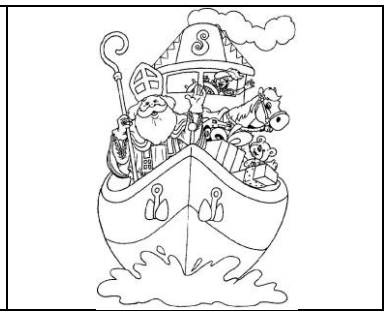

Sinterklaas komt naar Nederland. Pakjesboot nummer 12 is volgeladen met cadeautjes. De sint en zijn pieten staan op het dek.

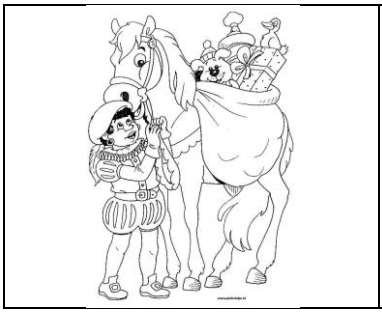
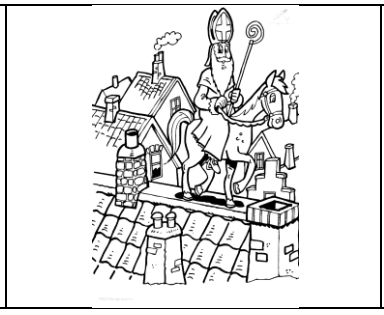
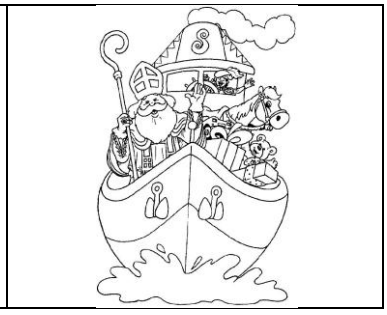

Welk cijfer hoort bij de hoeveelheid?

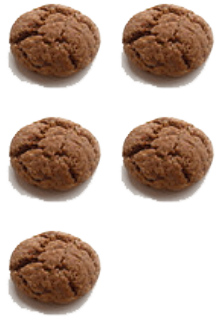	4	6	5

_____

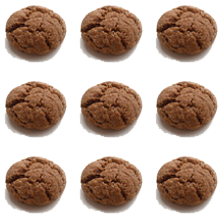	9	8	6

_____

7	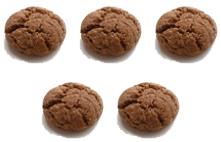	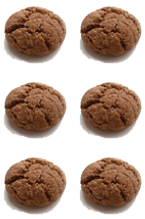	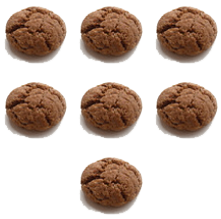

_____

10	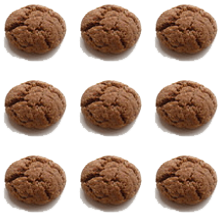	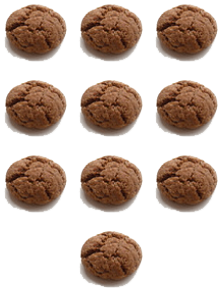	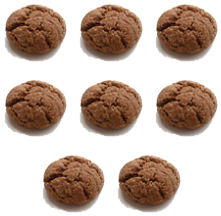

_____

Welk getal is het kleinst ?

7	6	9	8

Welk getal is het grootst ?

2	4	6	7

Welk getal is het kleinst ?

11	10	13	12

Welk getal is het grootst ?

15	16	19	18

Kijk naar de kruidnoten met de streep eronder.

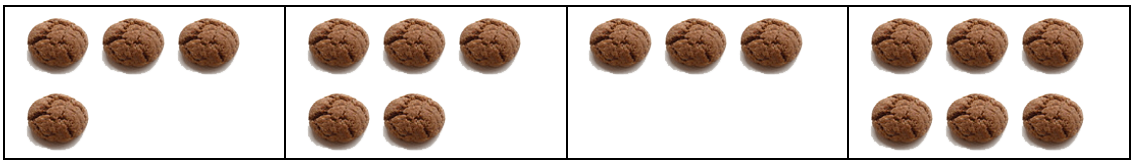

Waar is er 1 minder?

_____

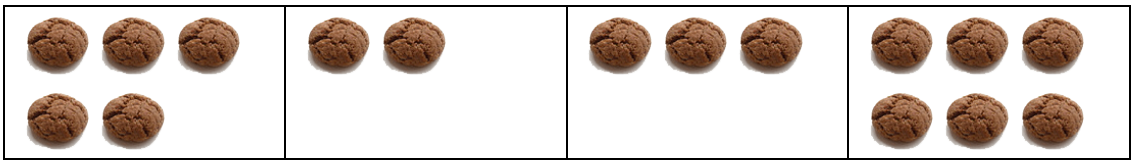

Waar is er 1 meer?

_____

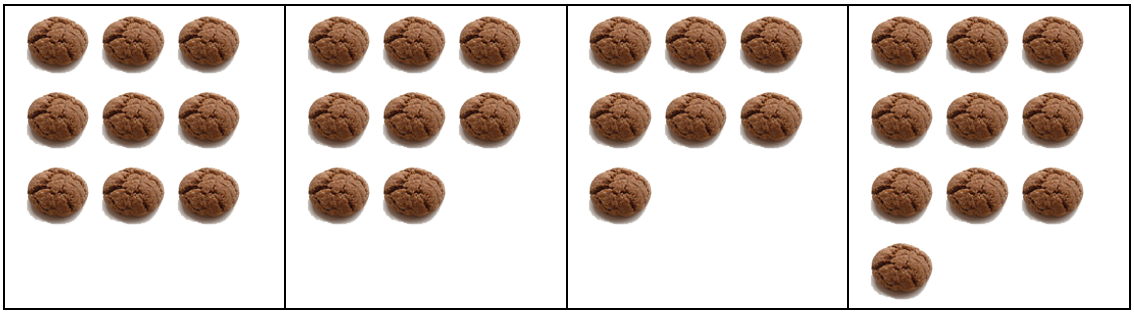

Waar is er 1 minder?

_____

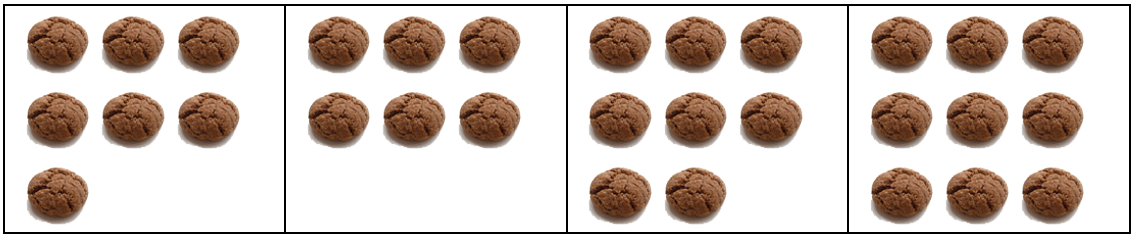

Waar is er 1 meer?

_____

Welke getal komt ervoor ? Welke getal komt erna ?

	7	

8	6	9

	5	

4	6	5

Hoeveel Pieten kunnen nog in de bus?

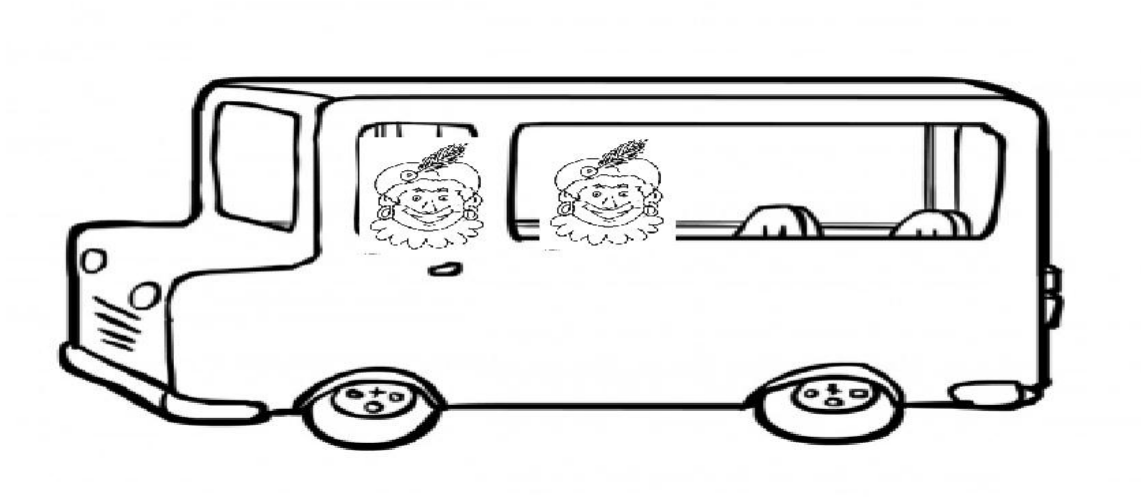

4	2	3

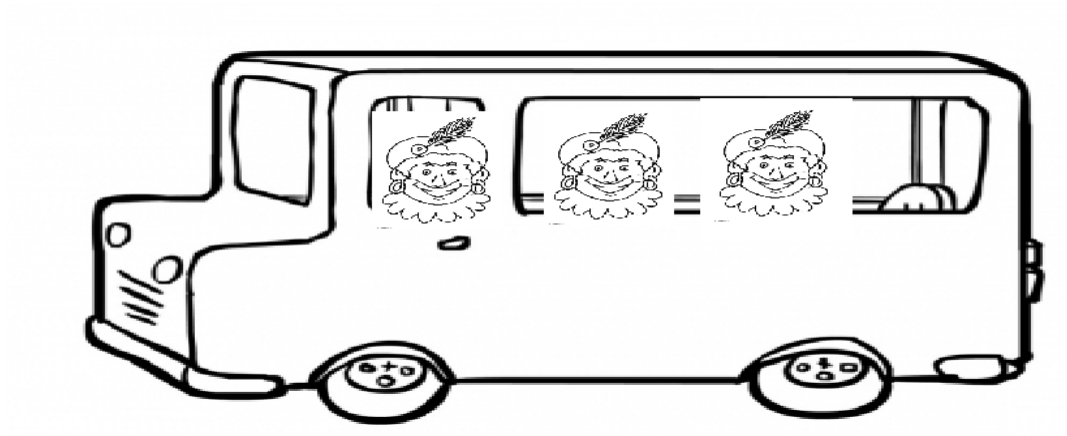

1	2	3

Welke pietje is het lichtst?

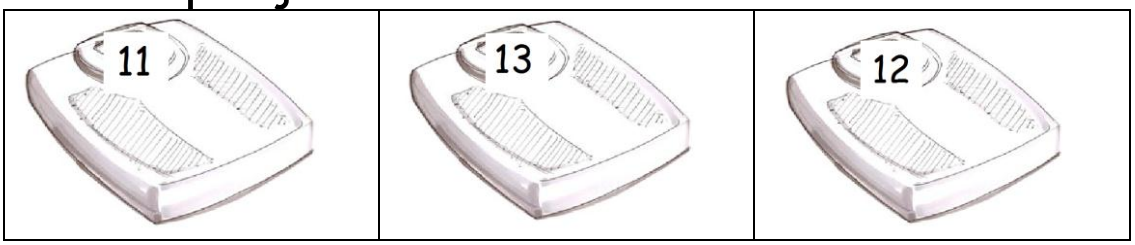

Welke pietje is het zwaarst

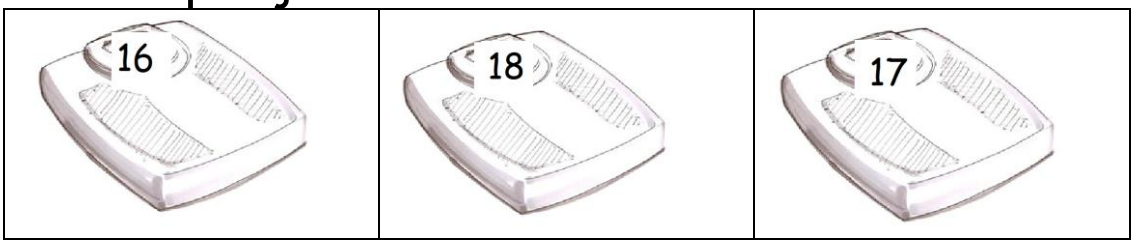

Welke pepernoten zijn het zwaarst?

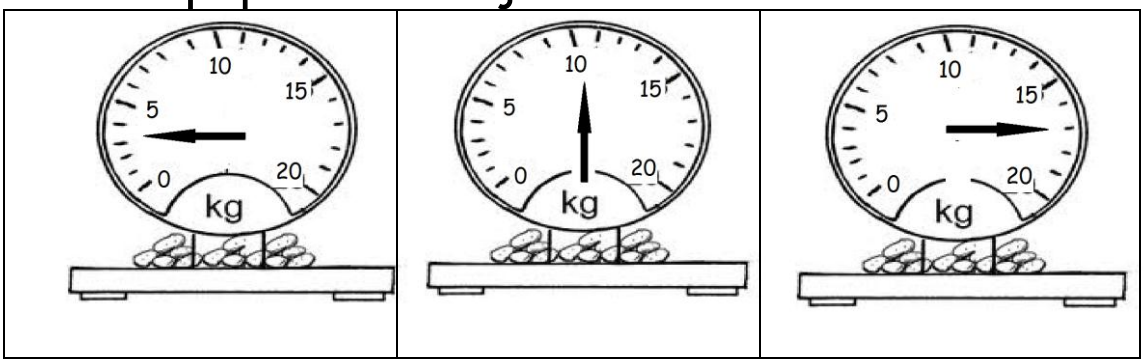

Waar zijn de pepernoten even zwaar?

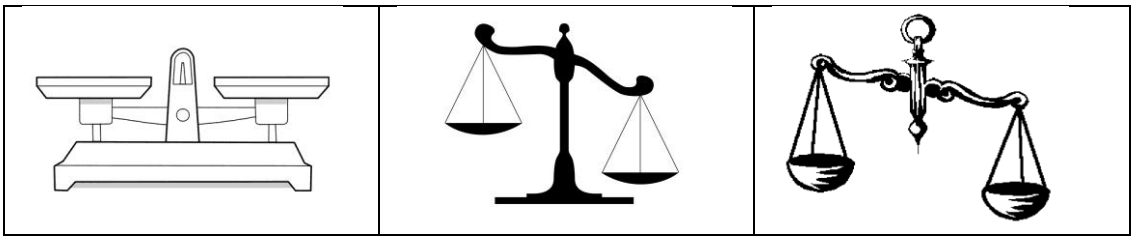

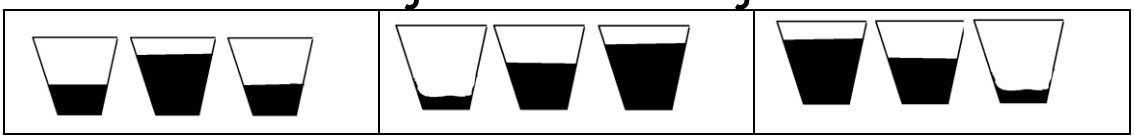

Waar staan de glazen van leeg naar vol?

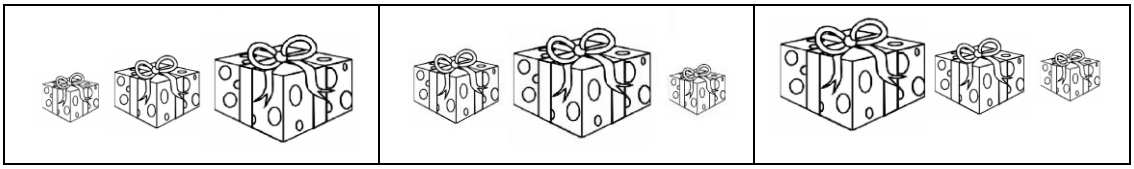

Waar staan de cadeautjes van groot naar klein?

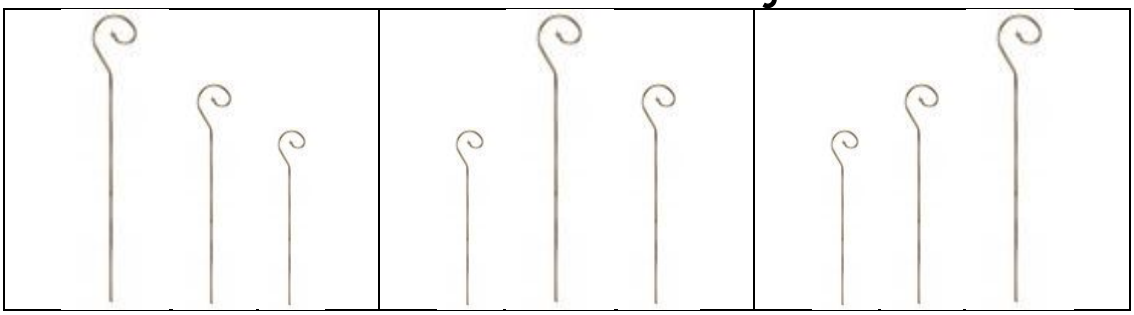

Waar staan de staffen van lang naar kort?

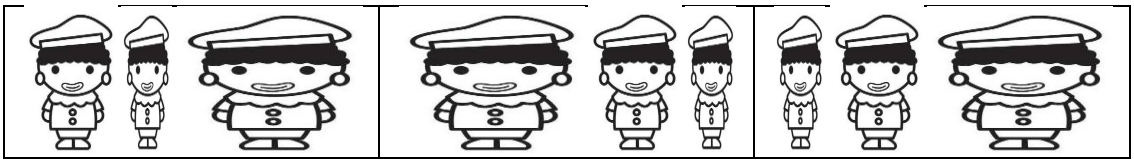

Waar staan de pieten van dun naar dik?

Met welke vormen kun je deze pietenmuts maken?

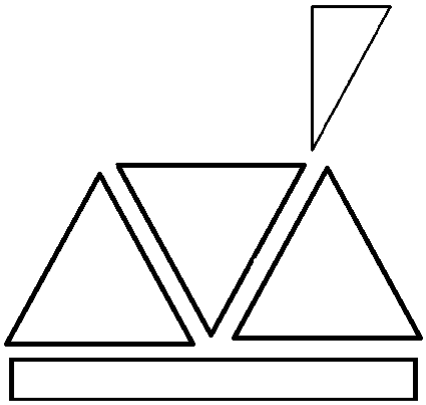

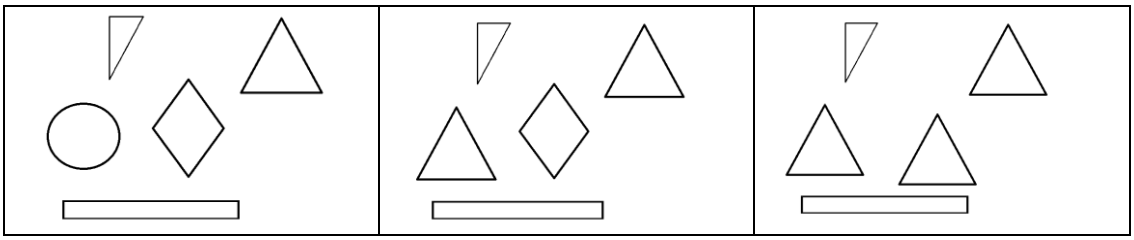

Welke vorm zit verstopt in deze tekening?

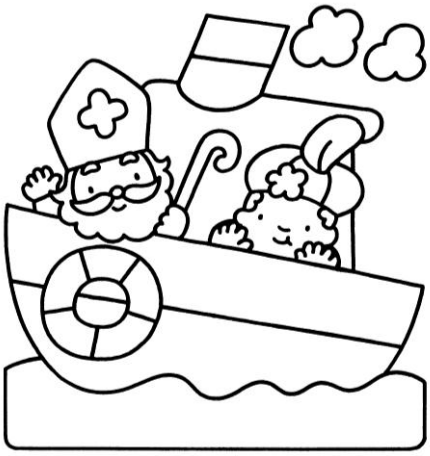

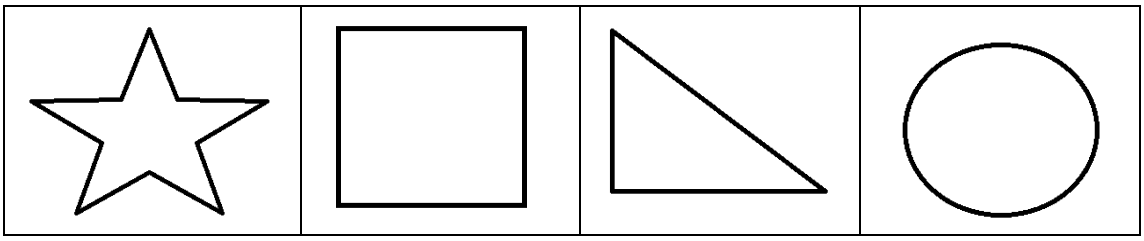